INSIEMI

Definisci gli insiemi

A

q w f h
j a m
e x s

A è un insieme di.....

B

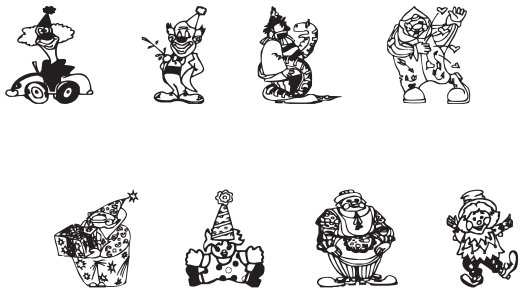

B è un insieme di.....

C

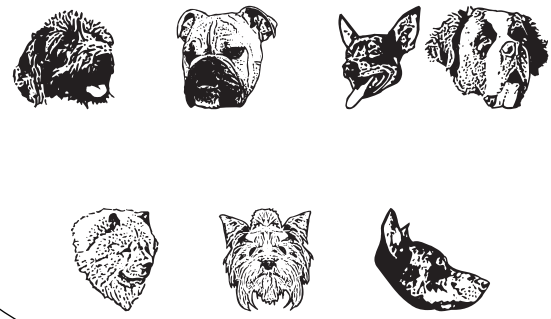

C è un insieme di.....

D

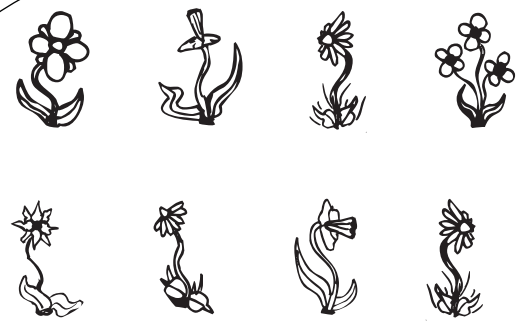

D è un insieme di.....

Collega il cartellino giusto

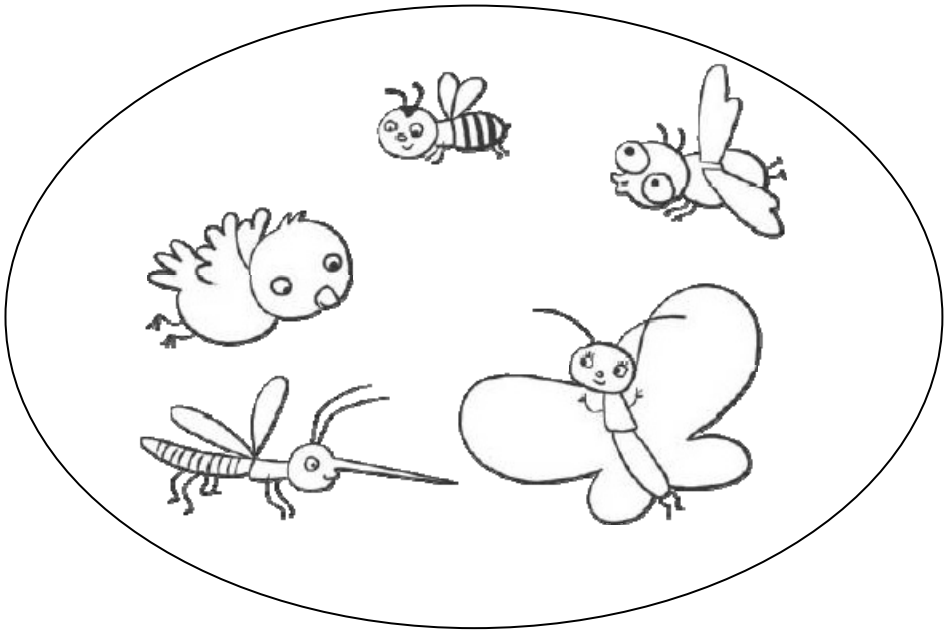

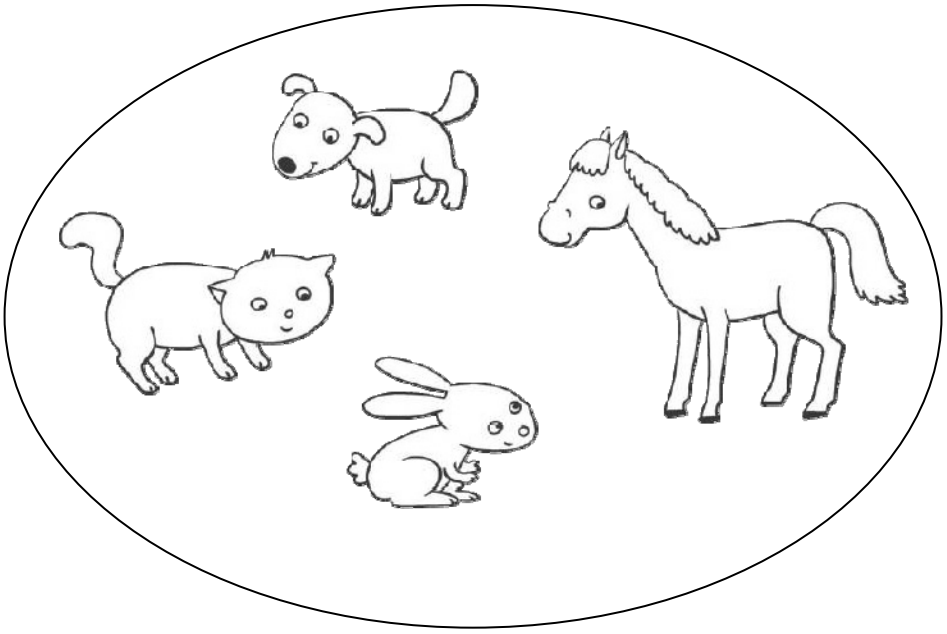

ANIMALI CHE NUOTANO

ANIMALI A QUATTRO ZAMPE

ANIMALI CHE VOLANO

ANIMALI CHE NUOTANO

ANIMALI A QUATTRO ZAMPE

ANIMALI CHE VOLANO

1 5 3
0 9

CONSONANTI

VOCALI

NUMERI

scaricato da www.risorsedidattiche.net

INSIEMI E SOTTOINSIEMI

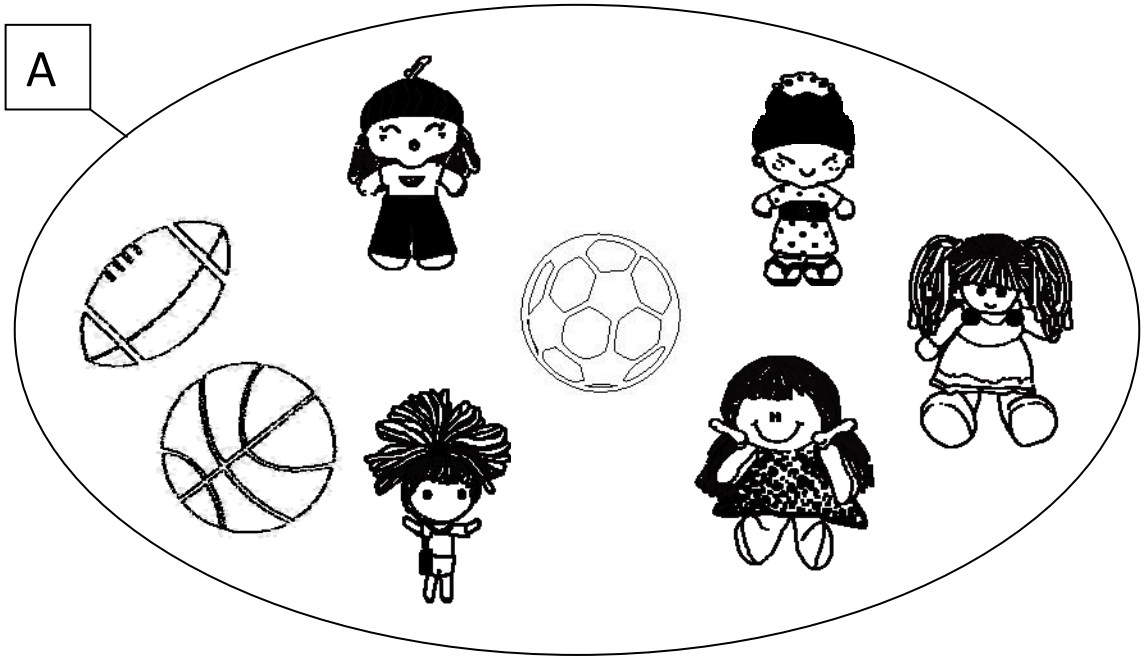

Forma due sottoinsiemi per ciascun insieme e completa le frasi.

A è un insieme di……..

B è un sottoinsieme di.....…….....

C è un sottoinsieme di.....…….....

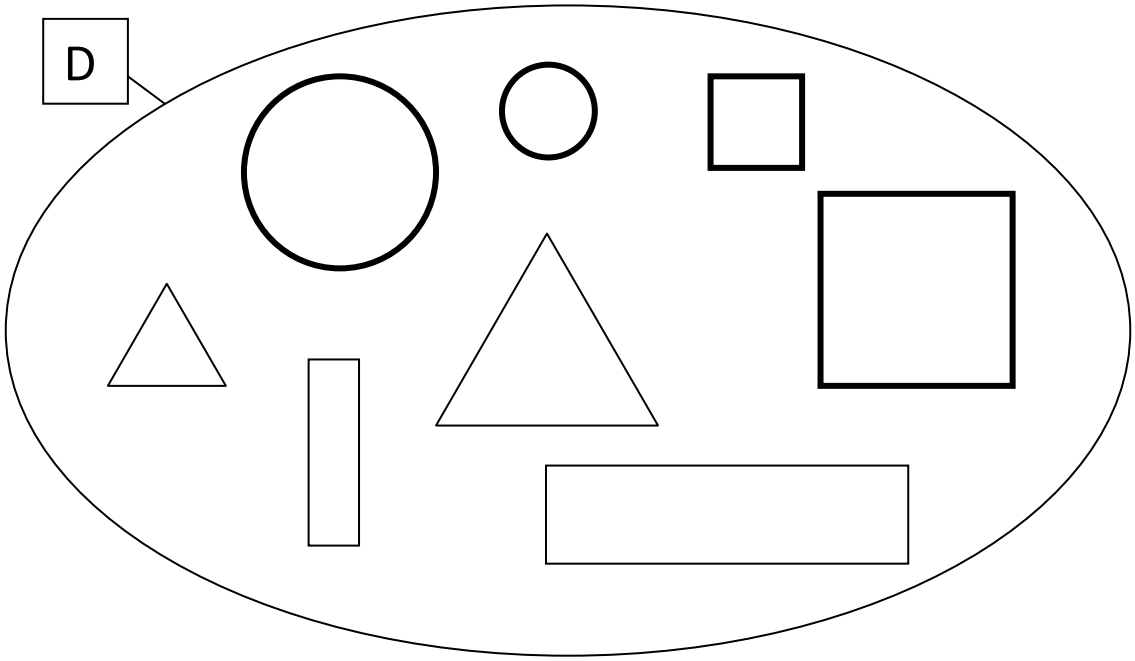

D è un insieme di.....

E è un sottoinsieme di.....non grandi.

F è un sottoinsieme di.....

scaricato da www.risorsedidattiche.net